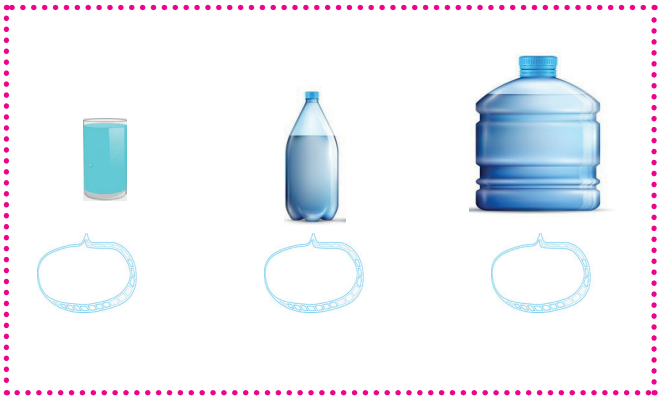

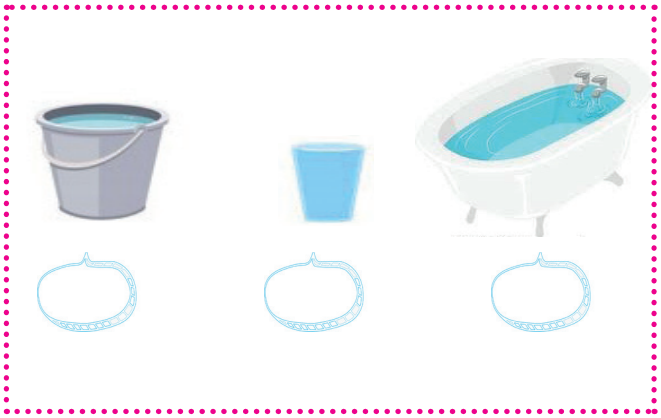

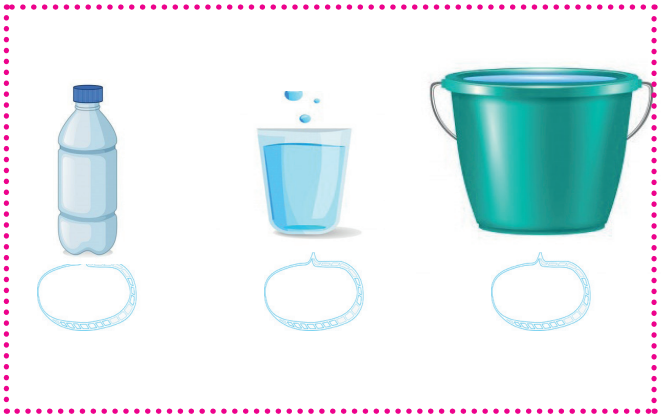

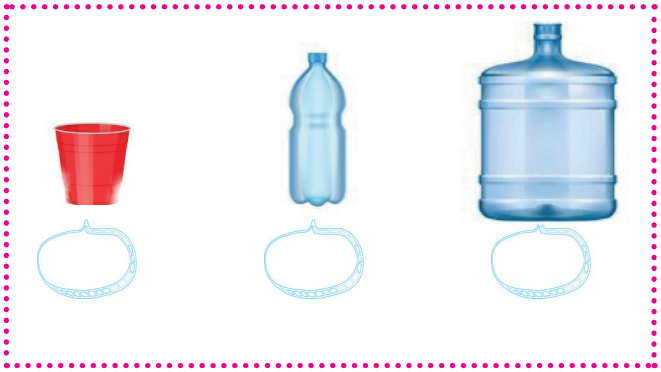

Aşağıdaki kaplar su ile doldurulmuştur. Kaplardaki suyu azdan çoğa doğru numaralandıralım.

Aşağıdaki çeşmeyle kaplara su doldurmak isteniyor. Sıvıların doluş sırasına göre kapları sıralayalım.

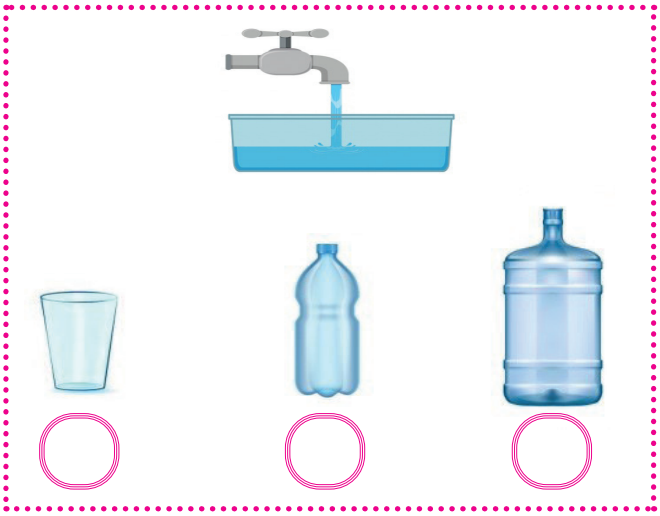

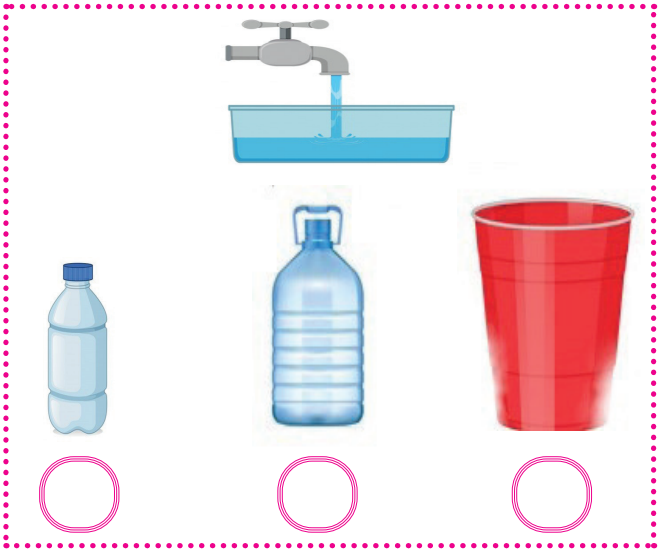

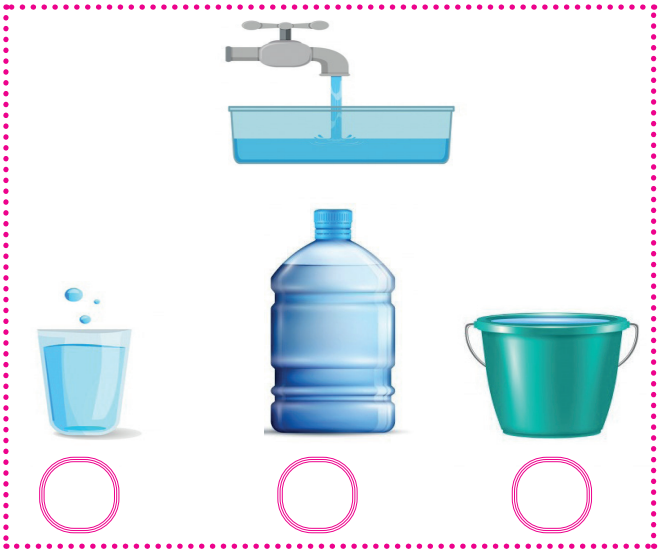

Aşağıdaki varlıklardan sıvı olanları işaretleyelim.

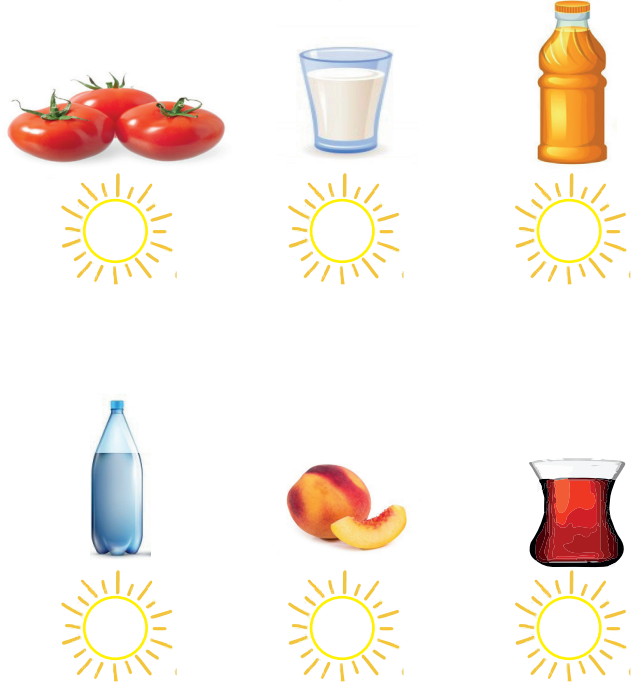

Sıvıları ölçmek için kullanılabilecek malzemeleri işaretleyelim.

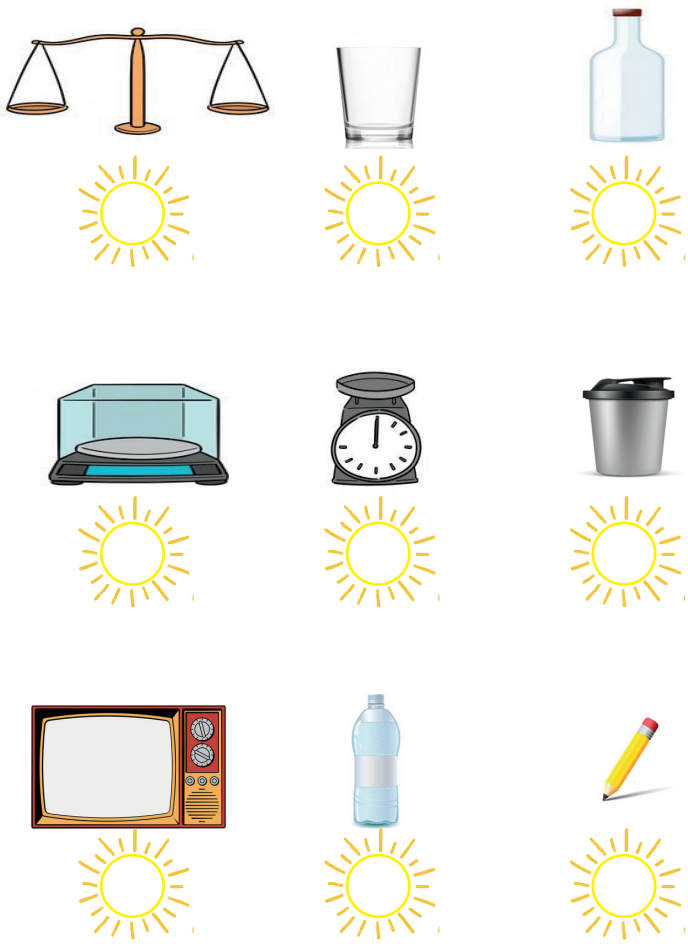

Kapların aldıkları su miktarlarına göre aşağıdaki soruları yanıtlayalım.

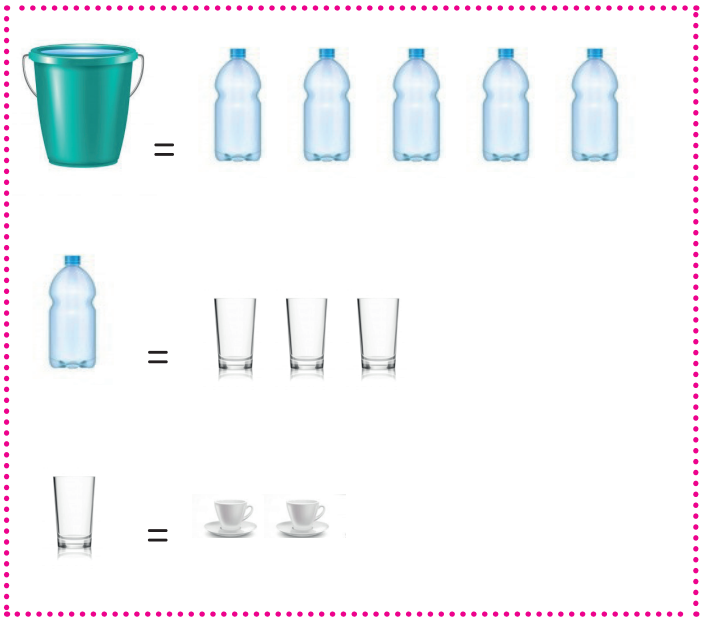

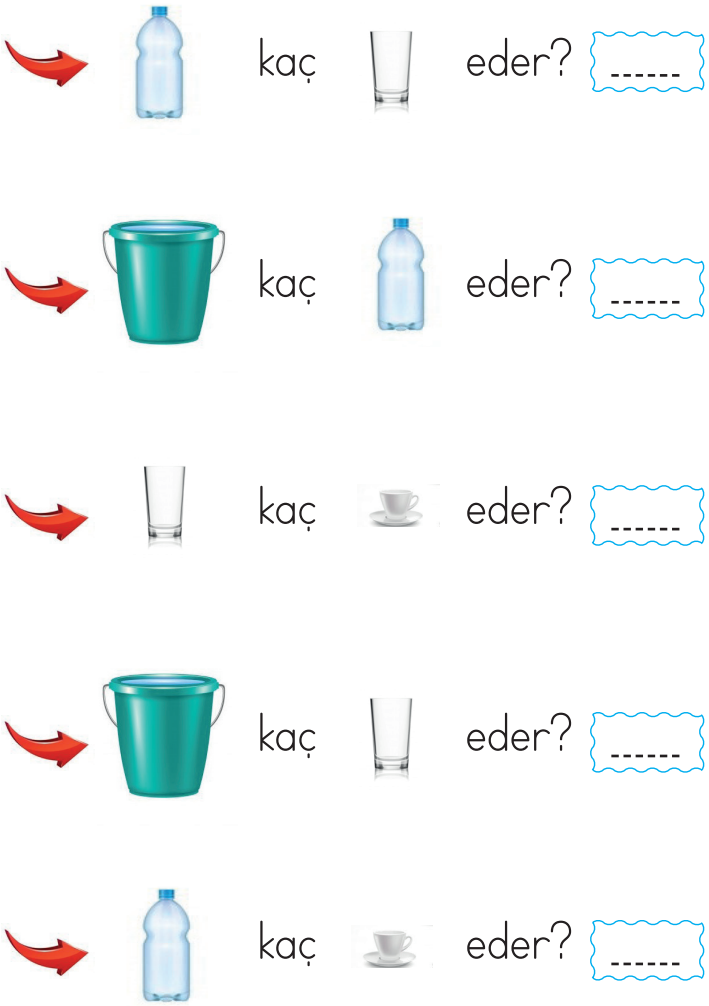